1. Diseña un módulo en cada cuadrado.

Módulo 1

Módulo 2

Módulo 3

2. Elige uno de los tres módulos que has diseñado y aplícales los cambios indicados:

SIMETRÍA AXIAL

TRASLACIÓN

GIRO

NEGATIVO

EL MÓDULO

Apellidos y nombre:

1.1 Práctica

Ejercicio: 2

Fecha: